SISTEMAS DE REPRESENTACIÓN **OPCIÓN A**

*1.-

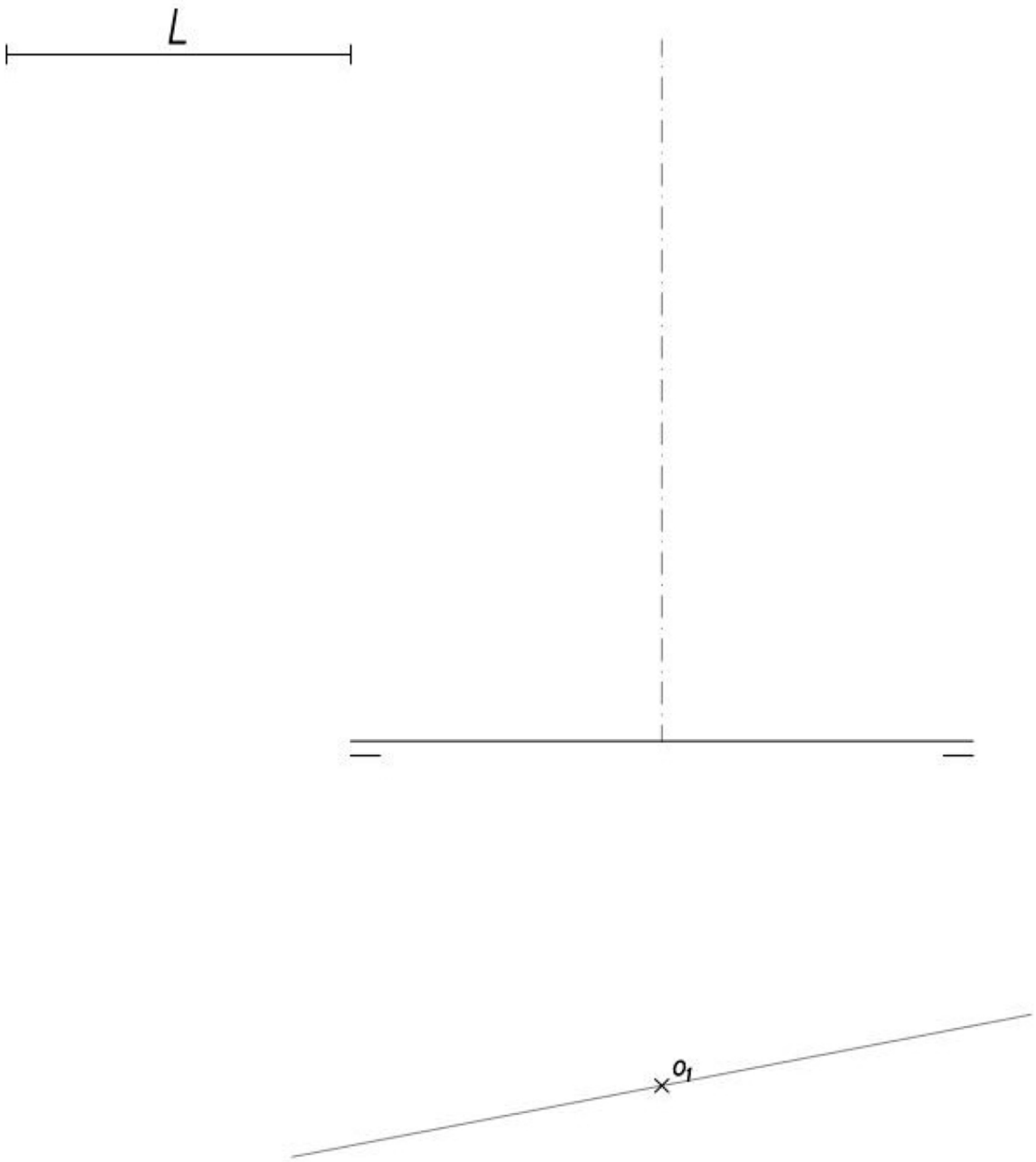

Dibuja la unión entre un hexaedro de lado L ,con su diagonal mayor en vertical, con una pirámide hexagonal de base coincidente con la proyección horizontal del hexaedro y altura igual a su diagonal.*